DESCUBRE DIFERENCIAS

1.

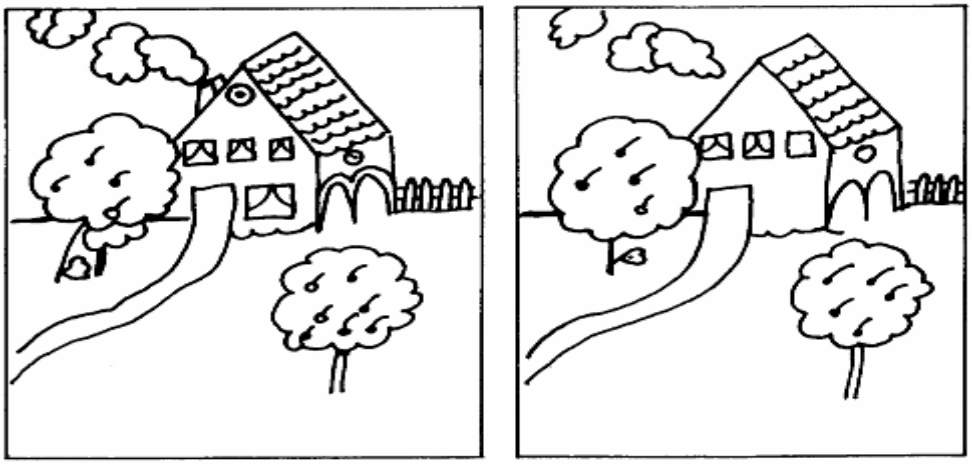

Descubre todas las diferencias que exista en los dos dibujos que, a continuación, se expone.

Encontré _____ diferencias

2.

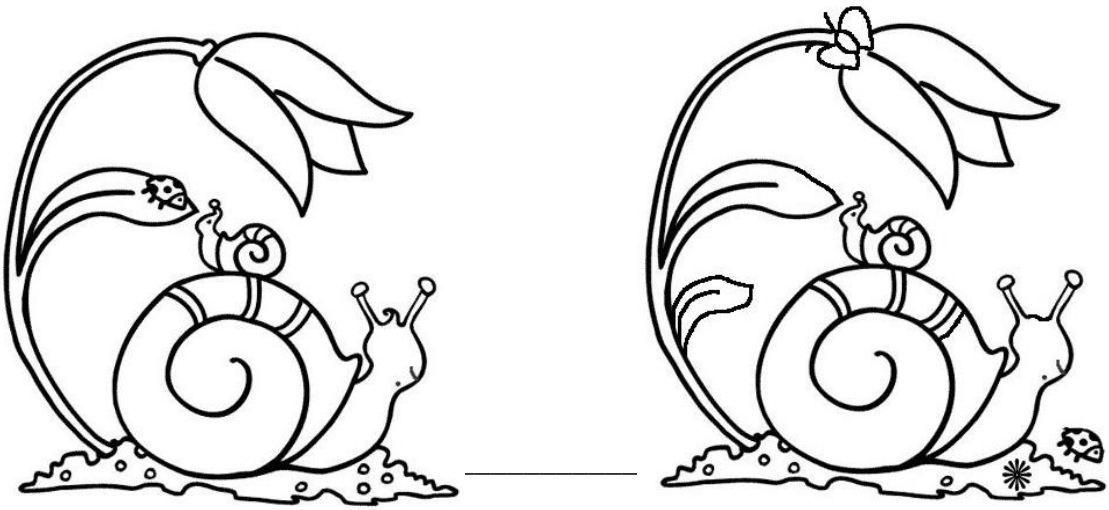

Descubre todas las diferencias que exista en los dos dibujos que, a continuación se expone.

3.

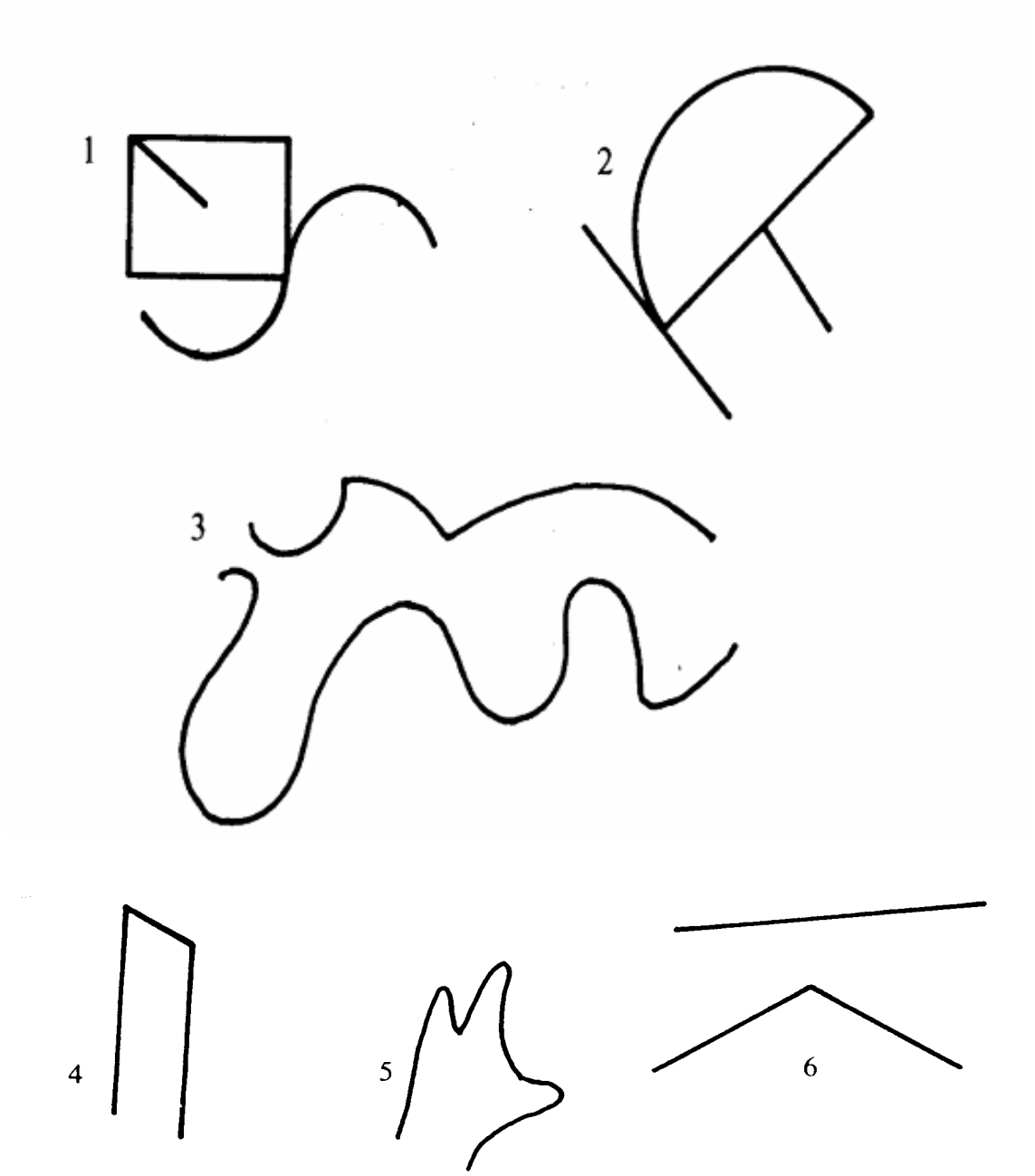

Observa las siguientes imágenes, ¿Qué te sugieren los siguientes dibujos? complétalos

1. .....

2. .....

3. .....

4. .....

5. .....

6. .....

4.

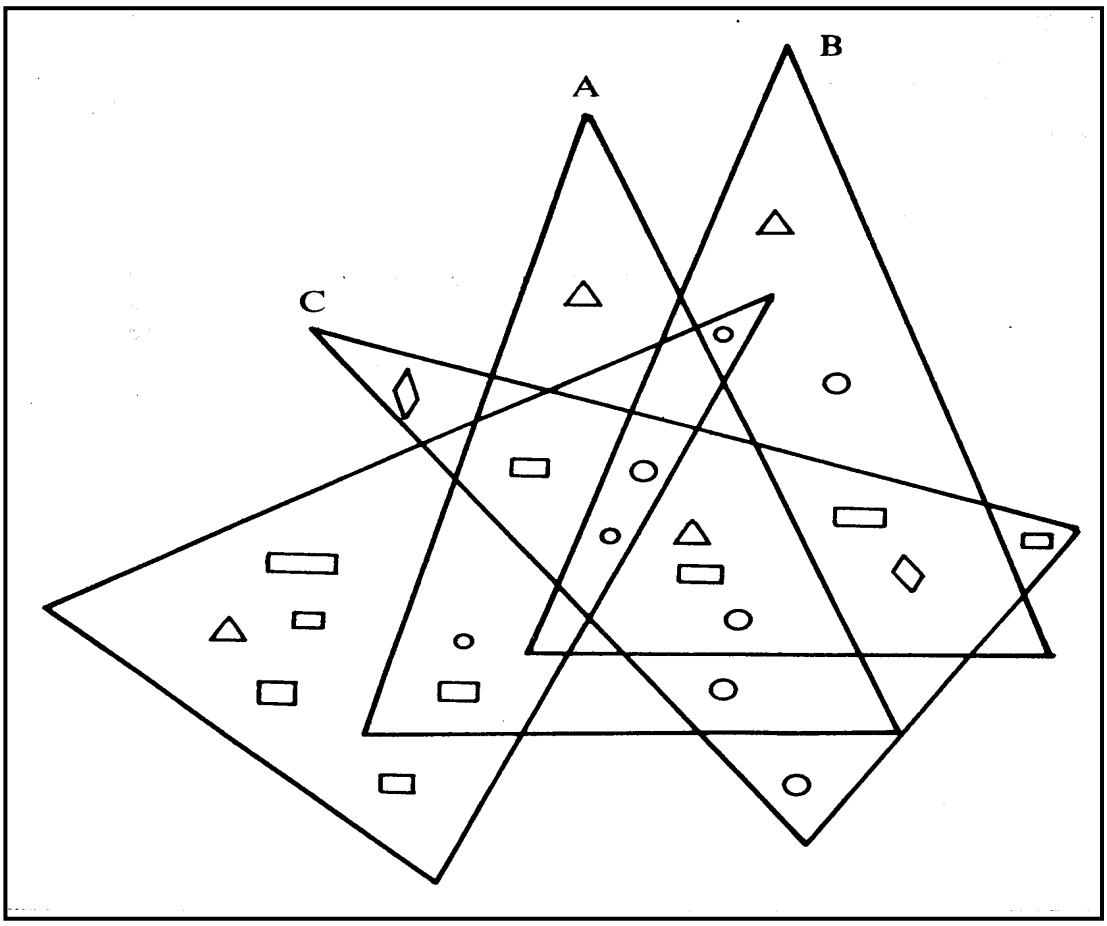

Observa la siguiente figura y contesta las preguntas.

¿Cuántas figuras corresponden?

a. ¿Al triángulo A? _____

b. ¿Al triángulo B? _____

c. ¿Al triángulo C? _____

d. ¿Al triángulo D? _____

e. ¿Cuántos triángulos comunes hay al triángulo A y B? _____

f. ¿Al triángulo C y D? _____

g. ¿Al triángulo A, B, C, D? _____

5.

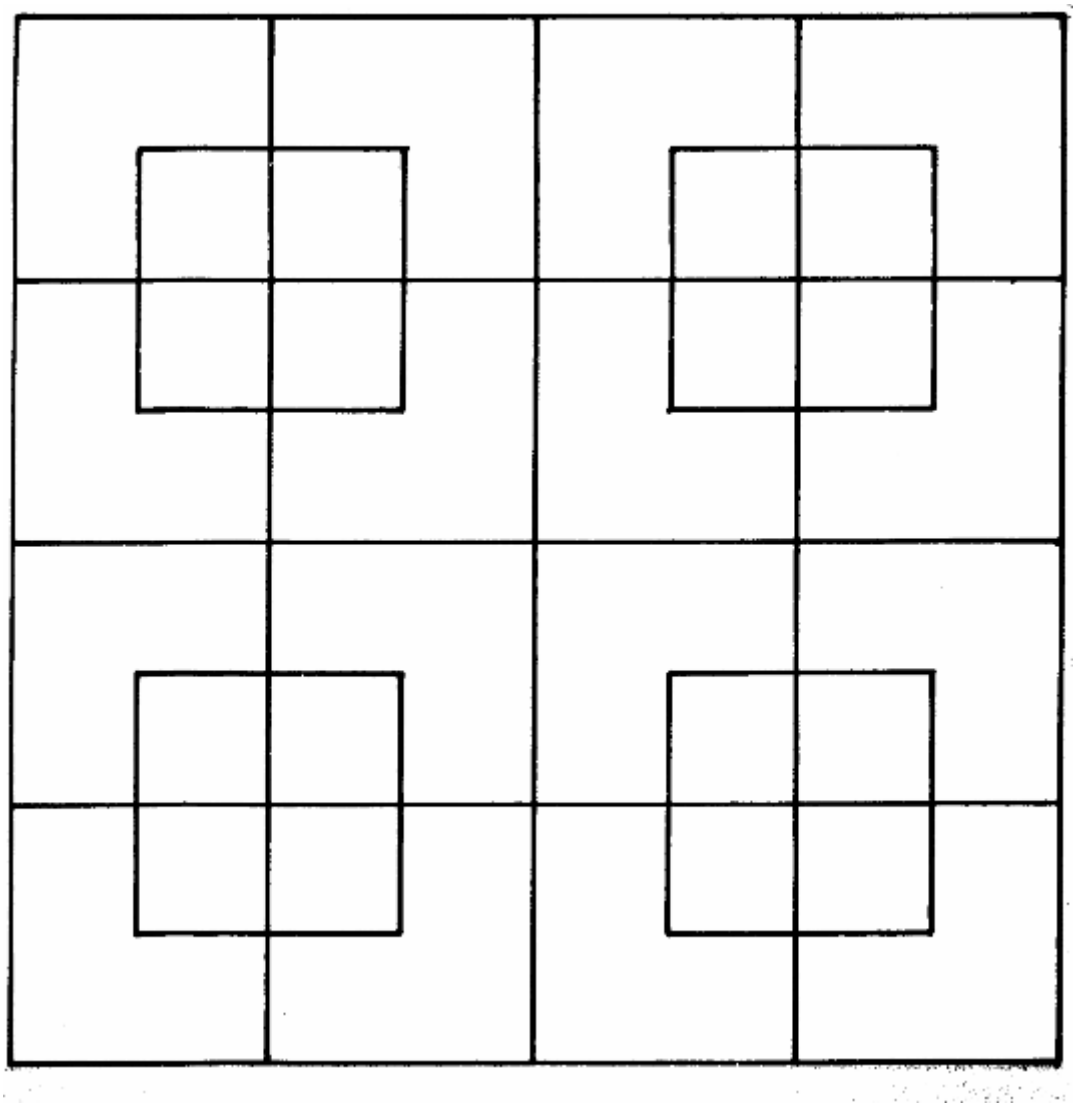

¿Cuántos cuadrados hay en la siguiente figura?

Total, de cuadrados

6.

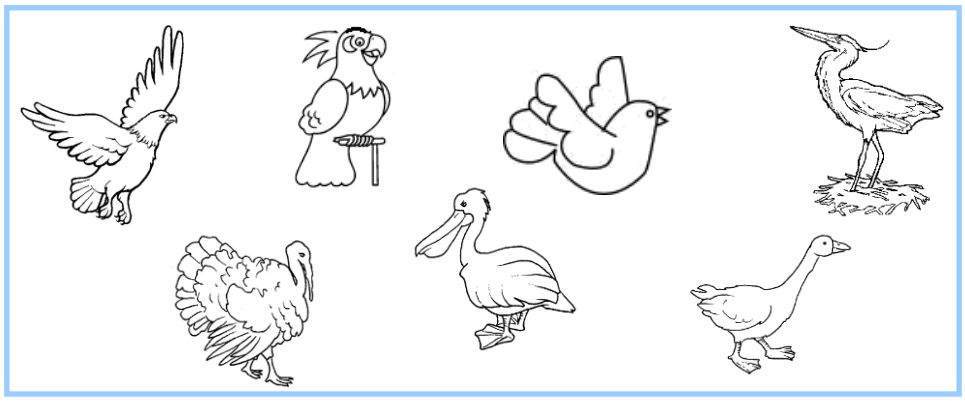

Observa estas imágenes y escribe las semejanzas que presentan:

1. .....

2. .....

3. .....

7.

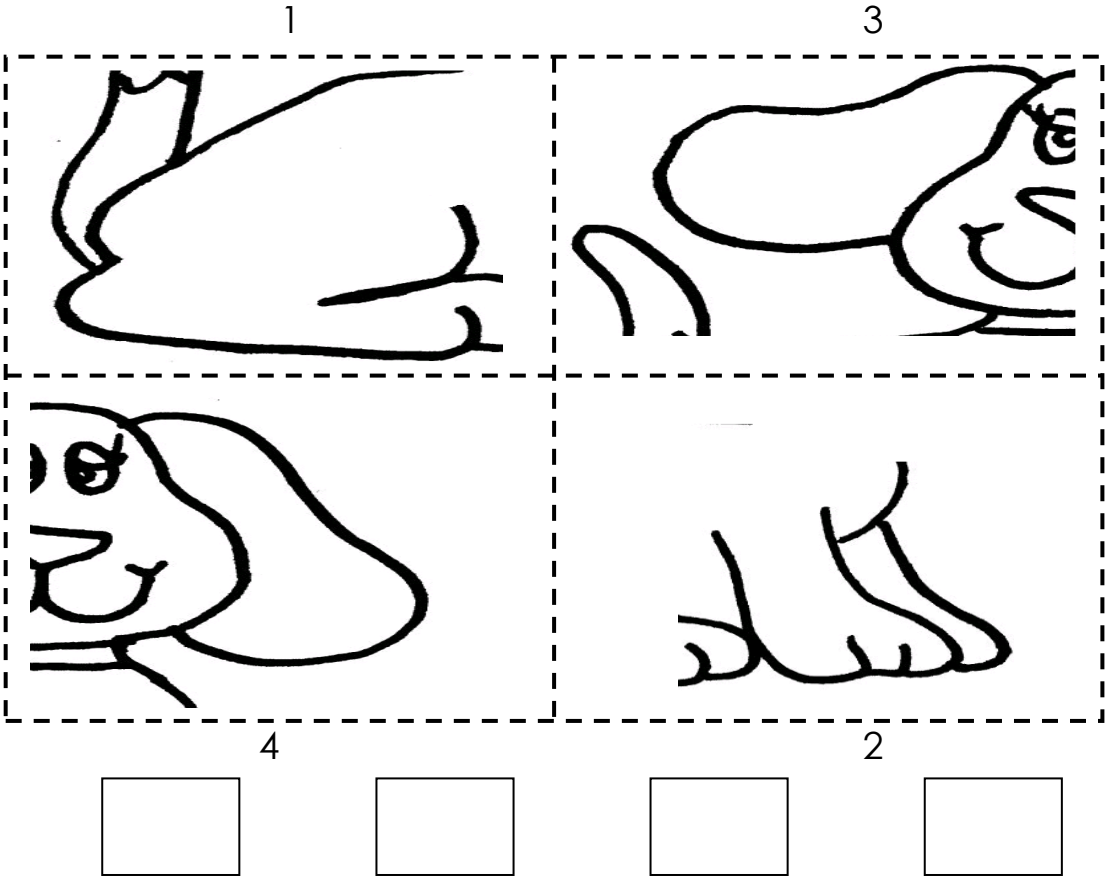

Analiza esta imagen y organiza el orden en que debe estar:

El orden es:

8.

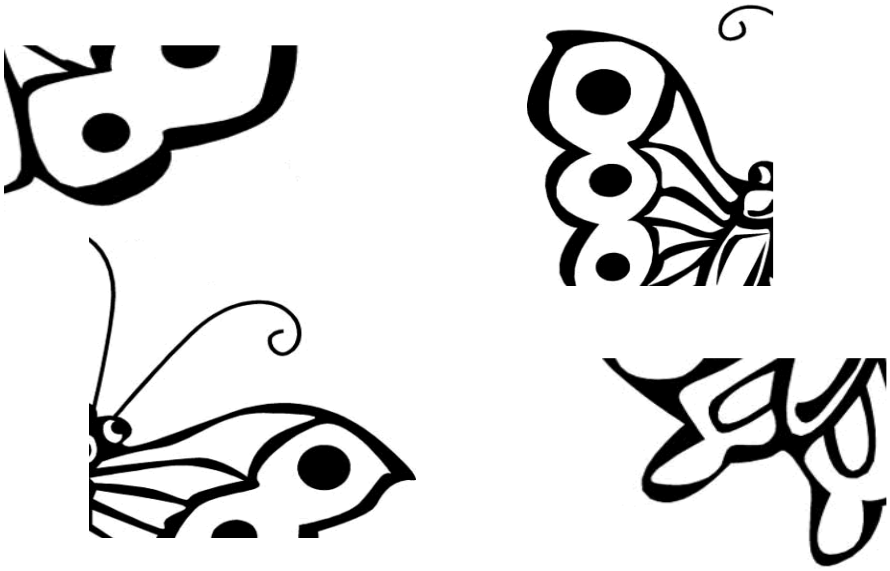

Analiza esta imagen y organiza el orden en que debe estar:

El orden es: ☐ 3 ☐ ☐ 2 ☐

9.

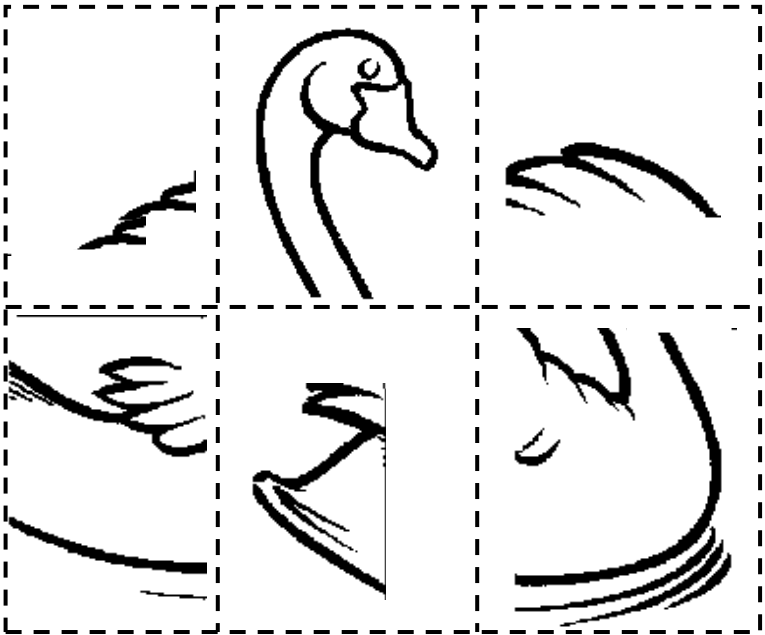

Analiza esta imagen y organiza el orden en que debe estar:

1 6 4

3 5 2

☐ ☐ ☐ ☐ ☐ ☐