CUADRILATEROS

Un cuadrilátero es un polígono que tiene 4 lados.

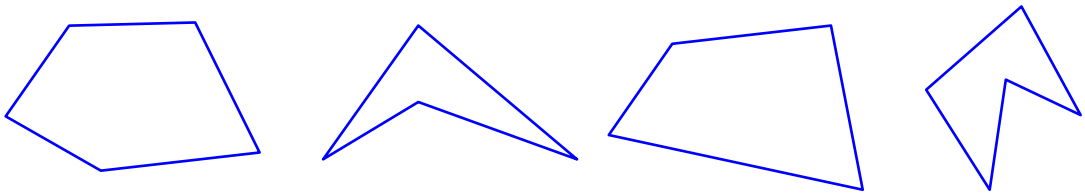

Observa los siguientes polígonos: Pinta los que son cuadriláteros.

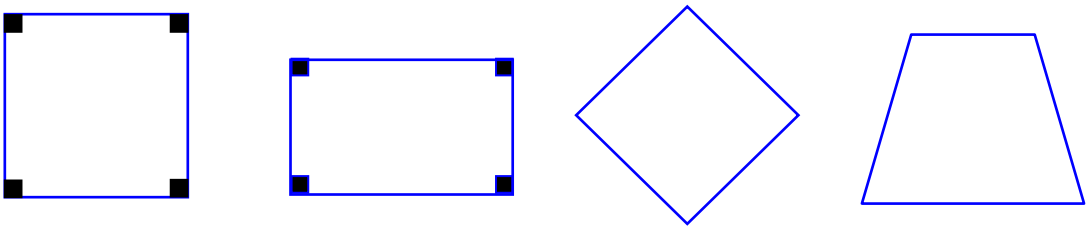

Ahora veamos los cuadriláteros más conocidos:

Cuadrado Rectángulo Rombo Trapecio

TRABAJANDO EN EL AULA

1.

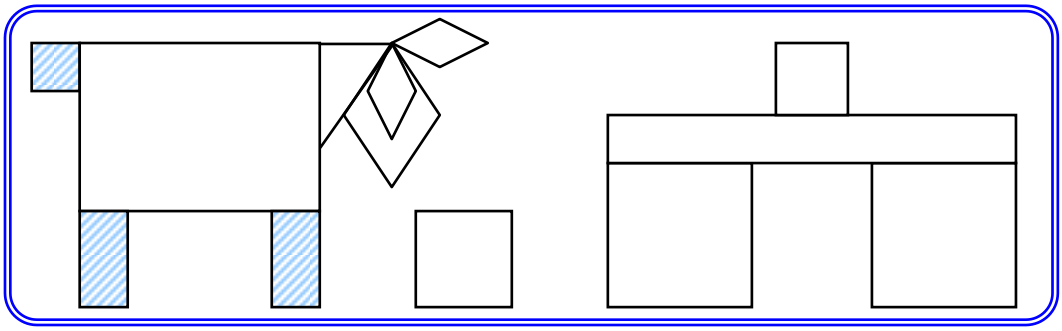

Observa las figuras y responde:

- **El número de cuadrados ( ) □ es :** ……..
- **El número de rectángulos ( ) ▭ es :** ……..
- **El número de rombos ( ) ◇ es :** ……..

2.

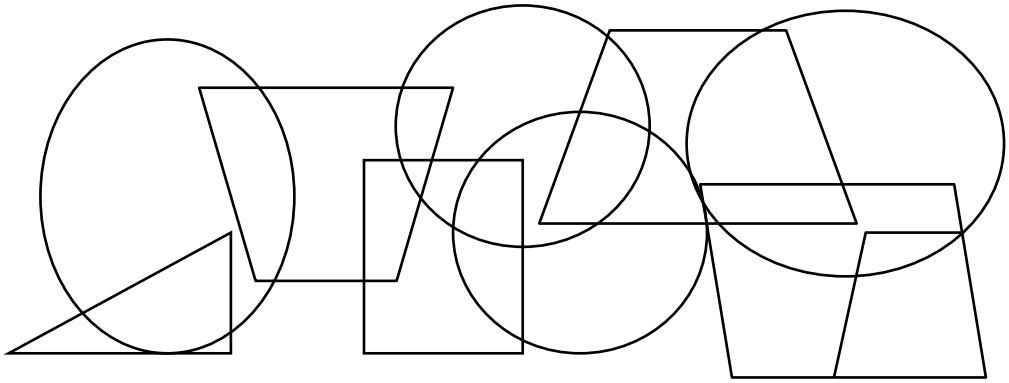

¿Cuántos trapecios escondidos puedes contar en la figura?

Respuesta: …….

1. **Nombra y escribe el nombre de 4 objetos que son rectángulos.**

   …….

   …….

   …….

   …….

2.

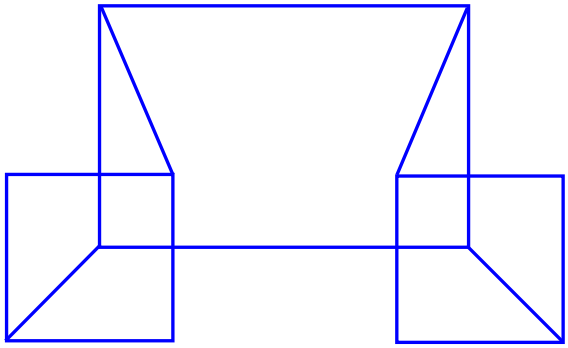

¿Cuántos trapecios escondidos cuentas en la figura?

Respuesta: …….

Conteo de Cuadriláteros

TRABAJANDO EN EL AULA

¿Cuántos cuadriláteros contamos como máximo en cada una de las figuras mostradas?

1.

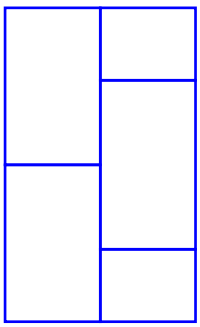

A 7

B 8

C 10

D 5

E 6

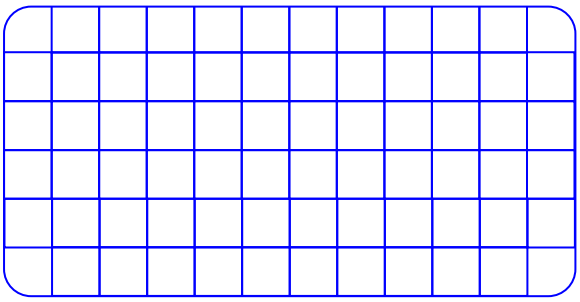

2.

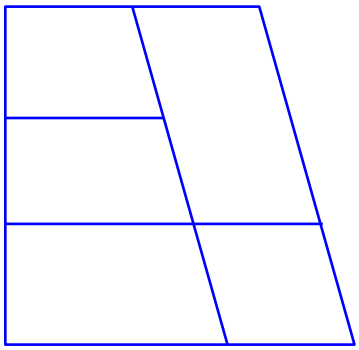

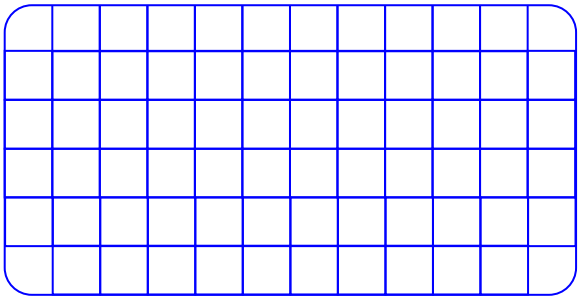

A 12

B 7

C 6

D 8

E 4

3.

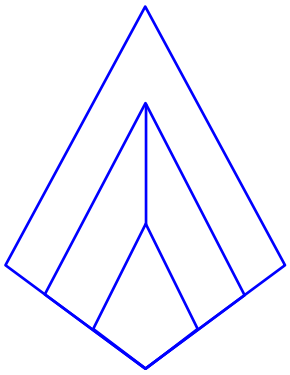

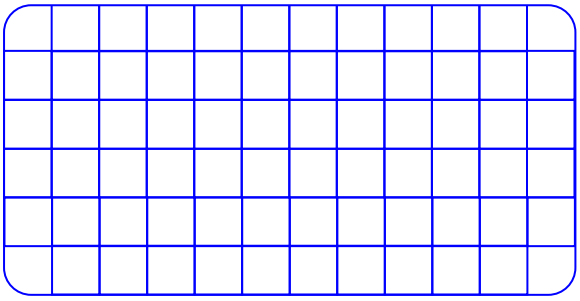

A 3

B 4

C 5

D 6

E 7

4.

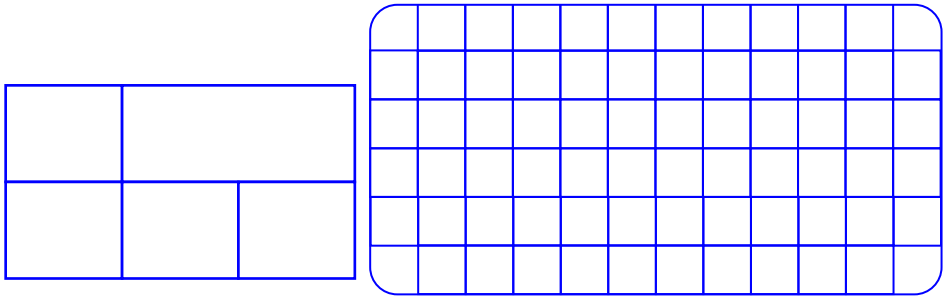

A 10

B 9

C 8

D 7

E 12

5.

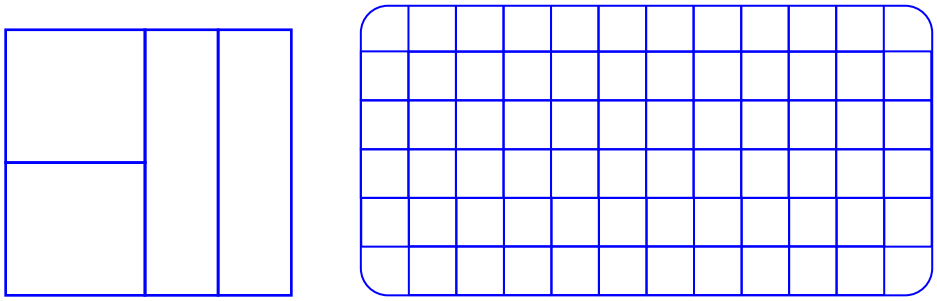

A 6

B 8

C 9

D 7

E 5

6.

A 5

B 7

C 9

D 8

E 6

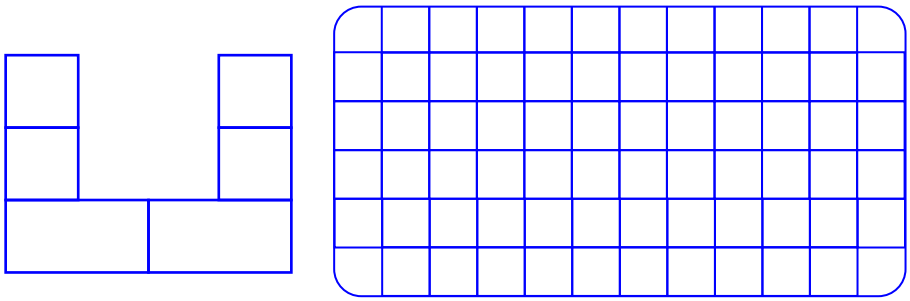

7.

A 6

B 7

C 10

D 9

E 15

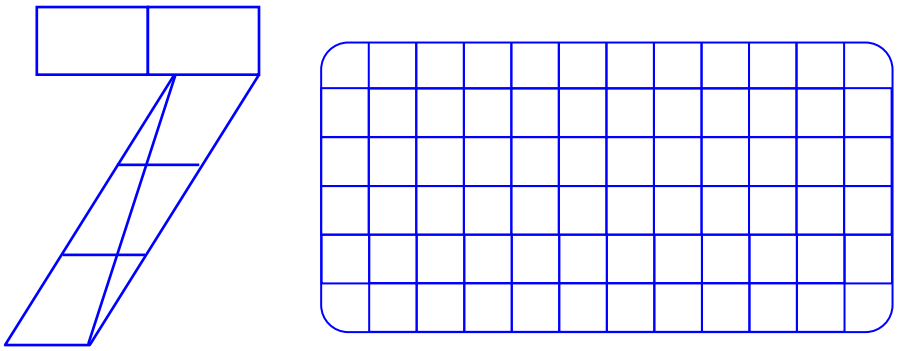

8.

A 8

B 7

C 5

D 6

E 9

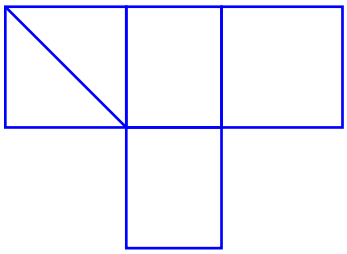

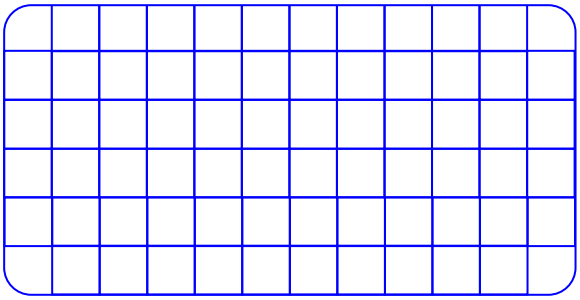

9.

A 10

B 7

C 6

D 9

E 8

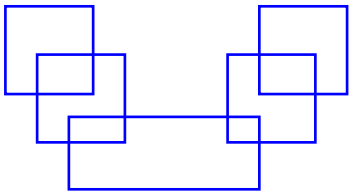

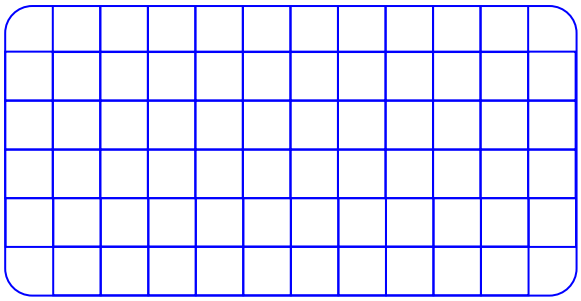

10.

A 7

B 8

C 9

D 10

E 11

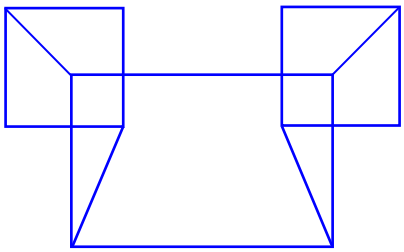

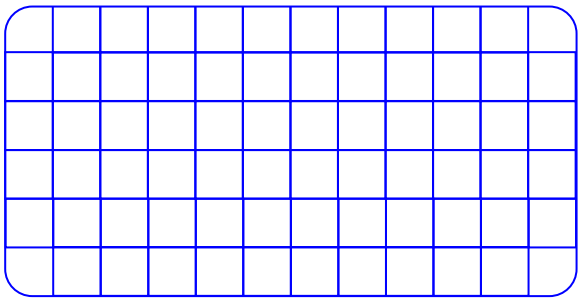

TAREA PARA MI…

¿Cuántos cuadriláteros como máximo contamos en cada una de las figuras mostradas?

1.

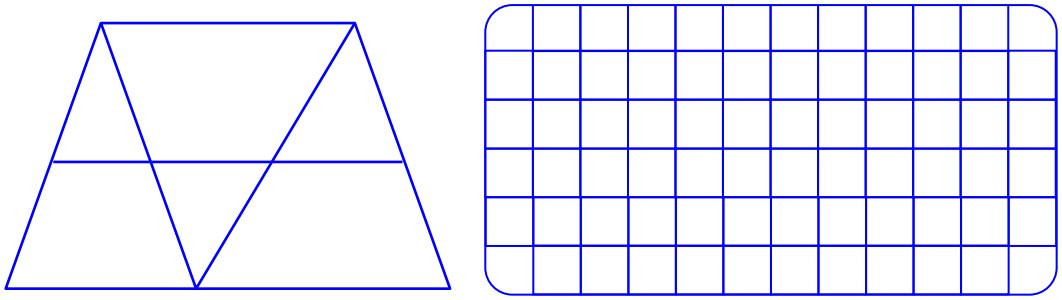

4.

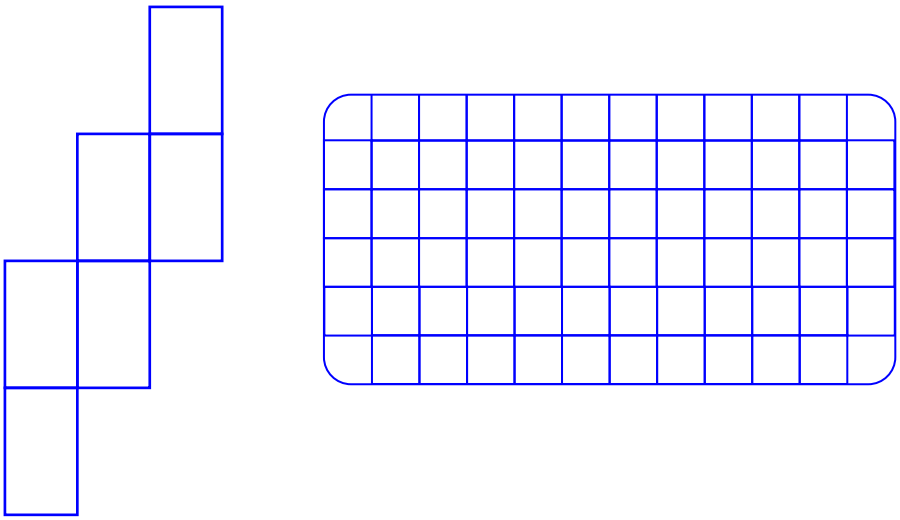

2.

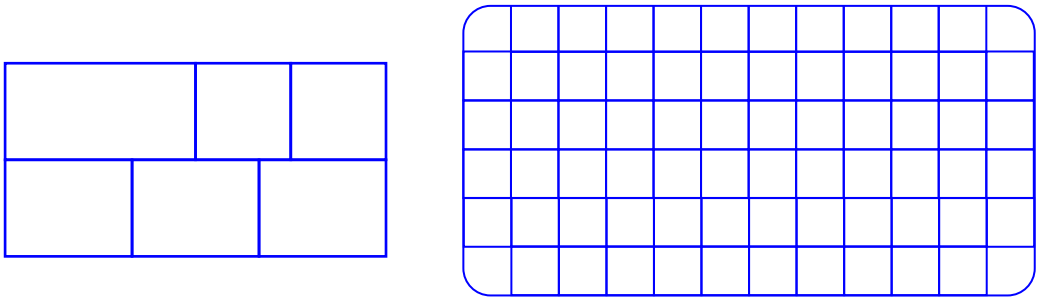

5.

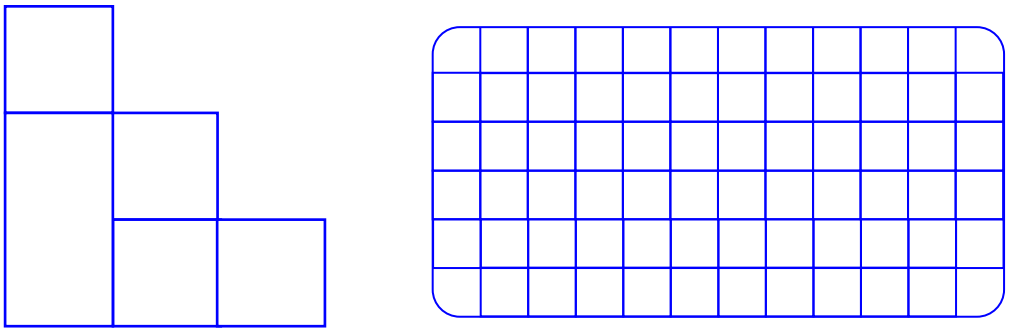

3.

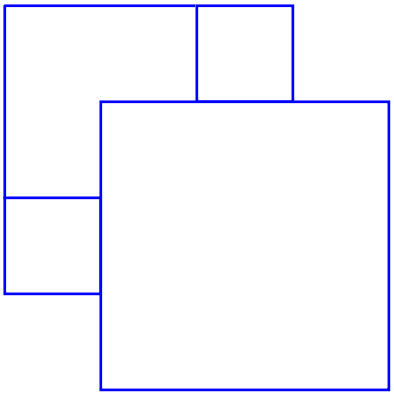